Cé mhéad atá agat?

# Rudaí a Chomhaireamh (11-20)

## 11 Aon cheann déag

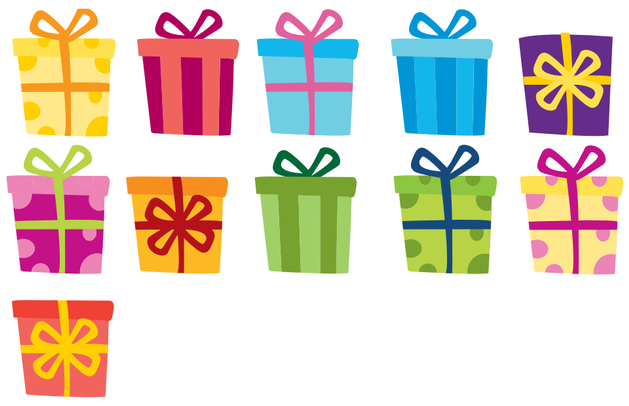

## 12 Dhá cheann déag

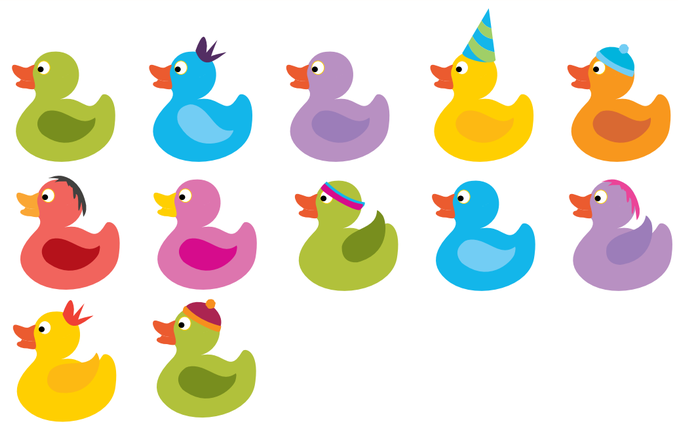

Tá dhá cheann déag agam.

## 13 Trí cinn déag

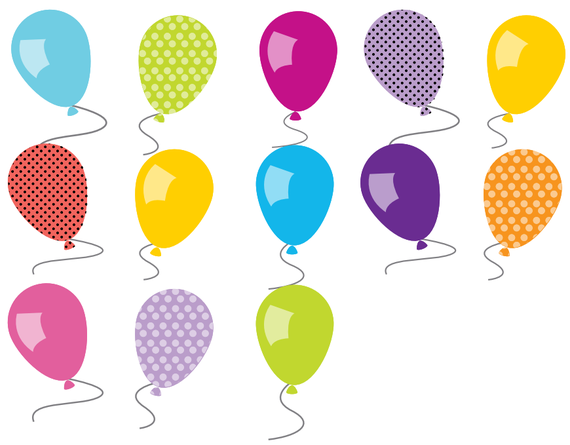

Cé mhéad balún atá agam?

## 14 Ceithre cinn déag

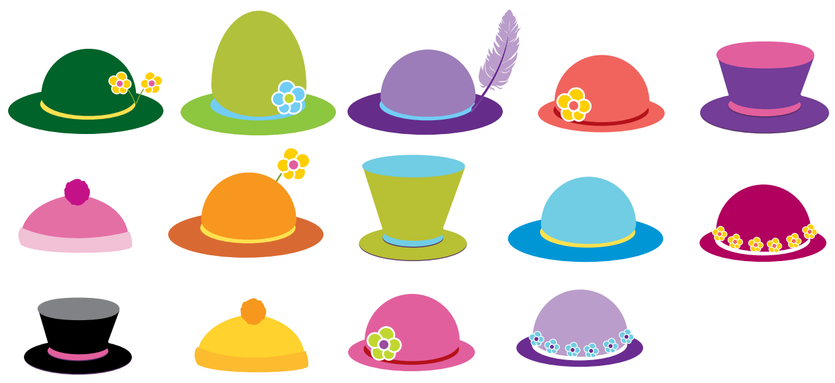

## 15 Cúig cinn déag

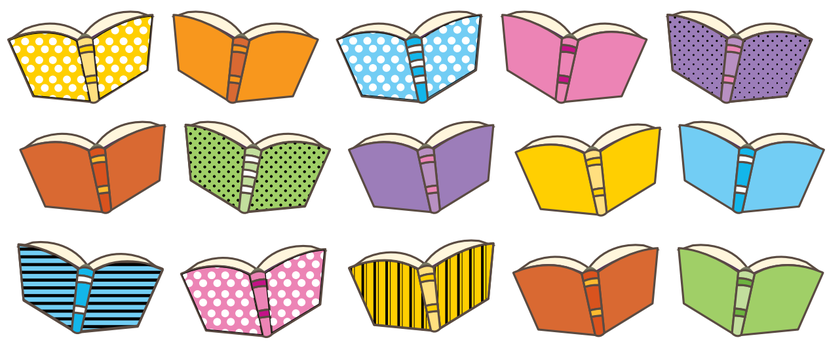

## 16 Sé cinn déag

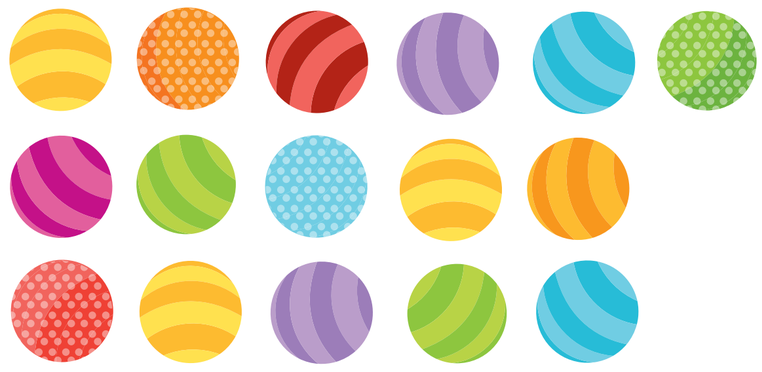

## 17 Seacht gcinn déag

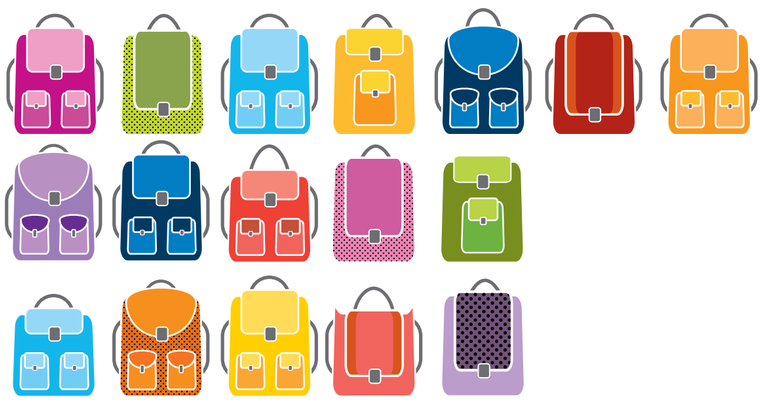

## 18 Ocht gcinn déag

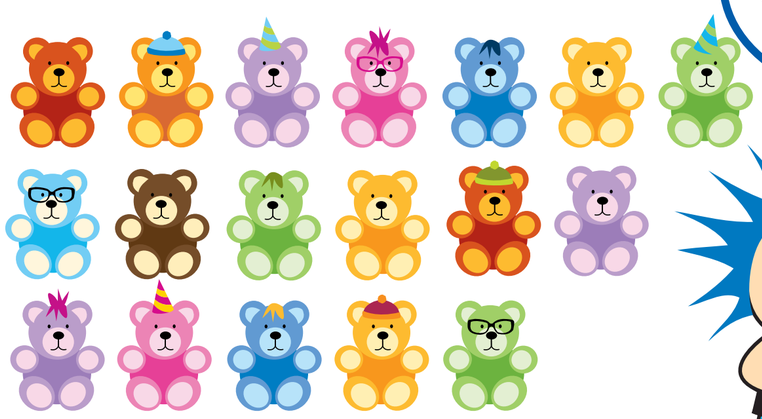

Tá ocht gcinn déag agam.

## 19 Naoi gcinn déag

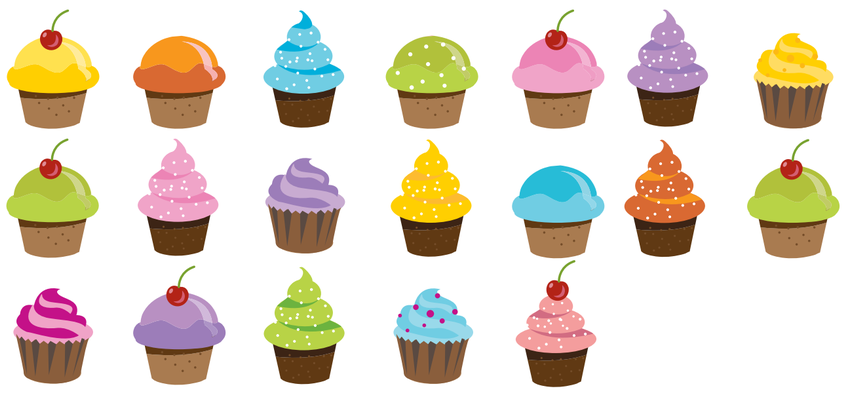

## 20 Fiche ceann

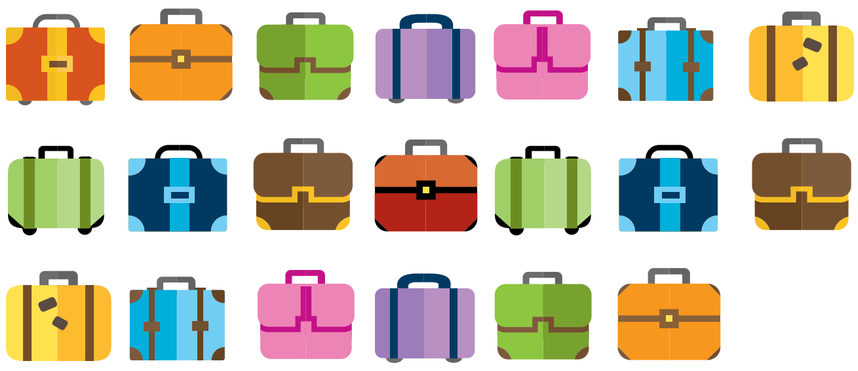

Cé mhéad atá agat?

# Rudaí a Chomhaireamh (11-20)

## 11 Aon cheann déag

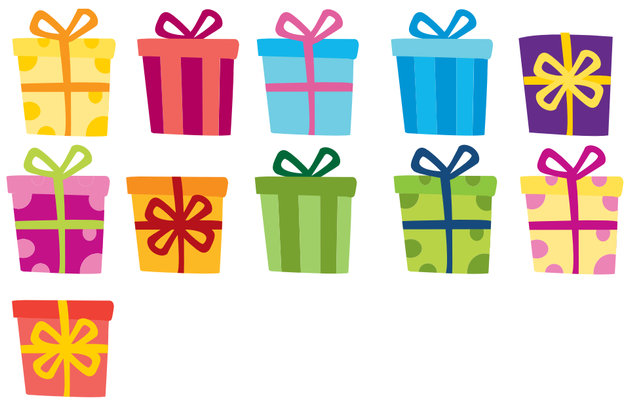

## 12 Dhá cheann déag

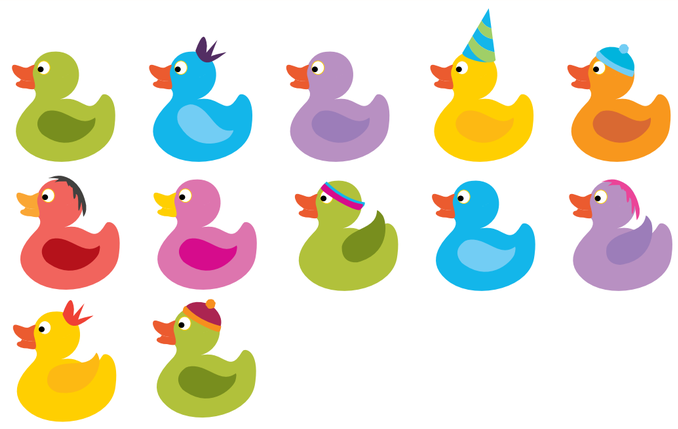

Tá dhá cheann déag agam.

## 13 Trí cinn déag

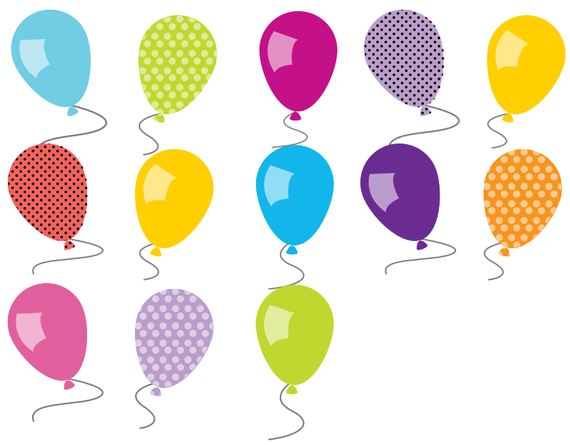

Cé mhéad balún atá agam?

## 14 Ceithre cinn déag

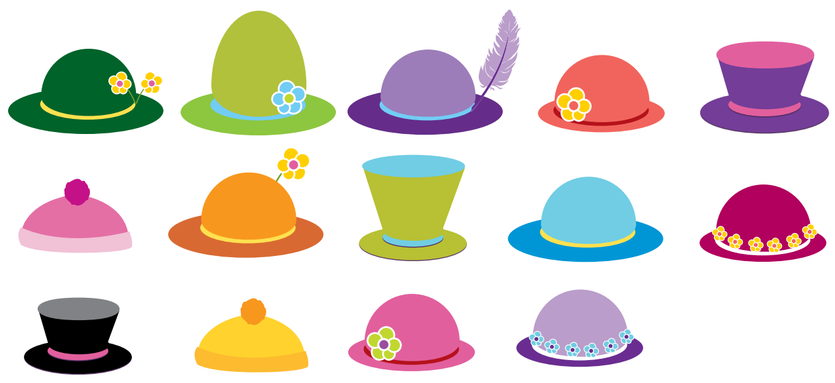

## 15 Cúig cinn déag

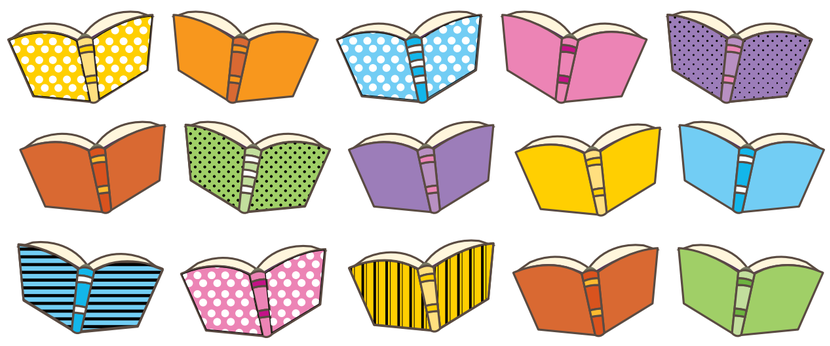

## 16 Sé cinn déag

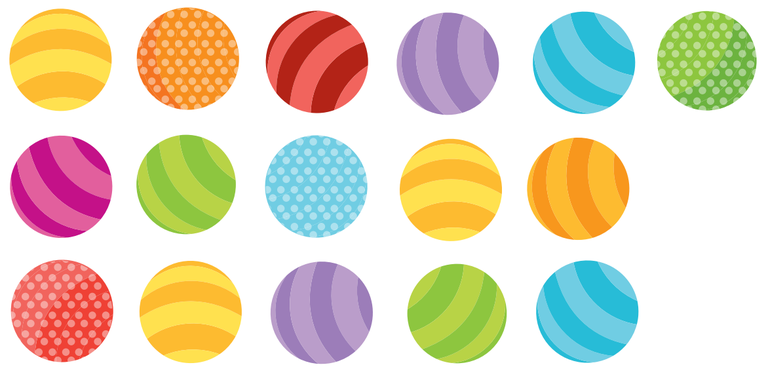

## 17 Seacht gcinn déag

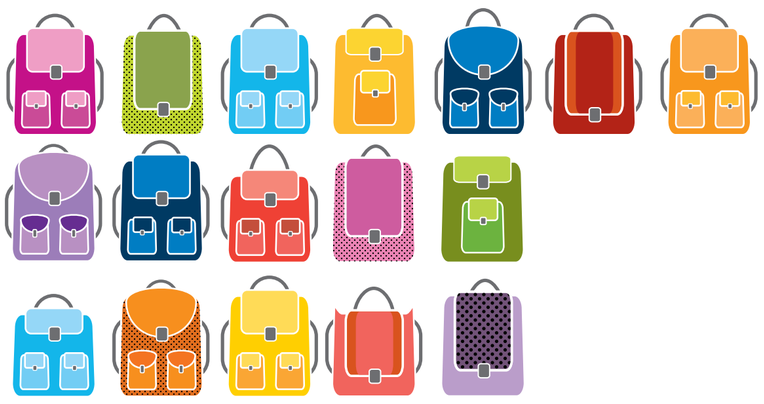

## 18 Ocht gcinn déag

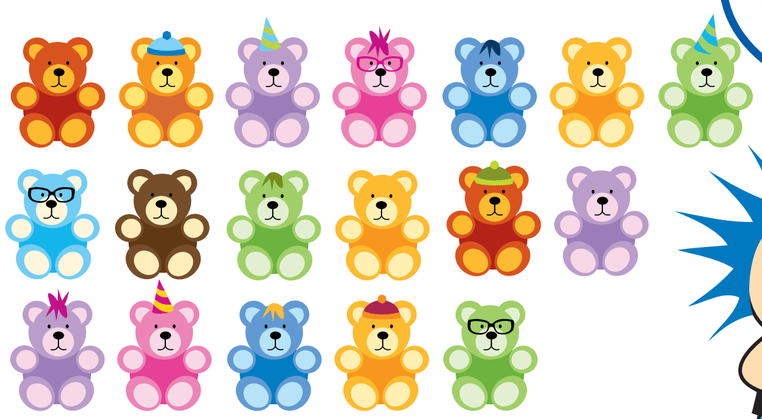

Tá ocht gcinn déag agam.

## 19 Naoi gcinn déag

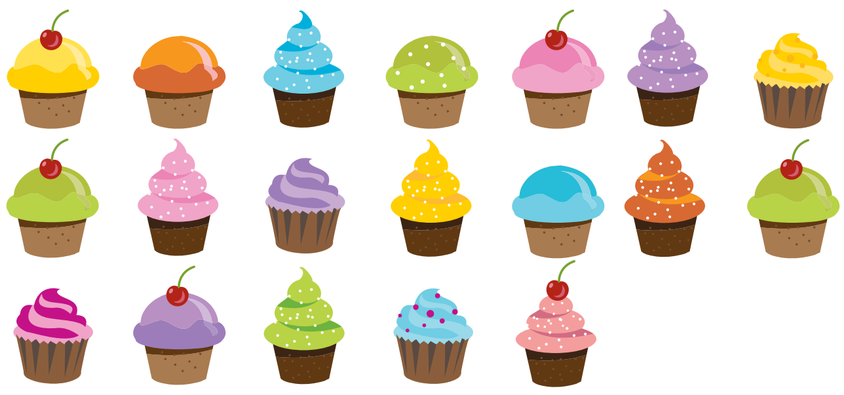

## 20 Fiche ceann

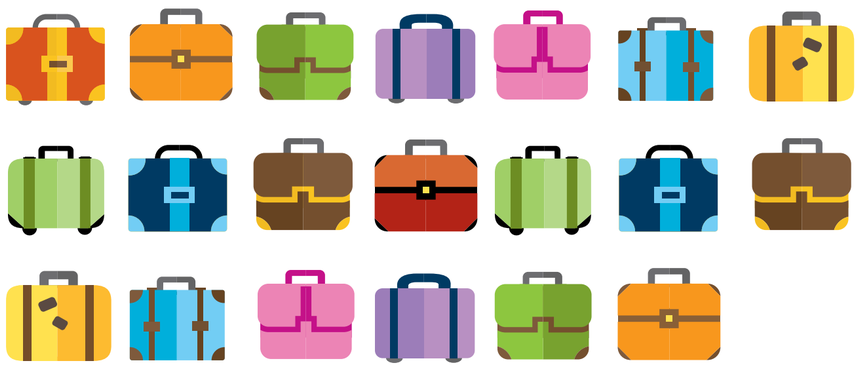